……

Kod ucznia

Karta pracy – Szkice techniczne

Zadanie 1.

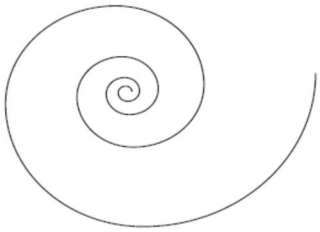

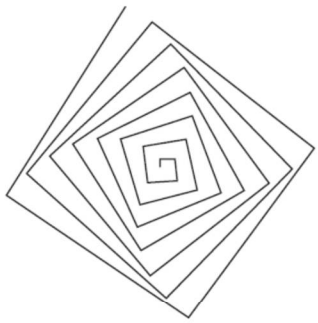

Odwzoruj przedstawione kształty w formie szkiców w wyznaczonych kwadratach.

Zadanie 2.

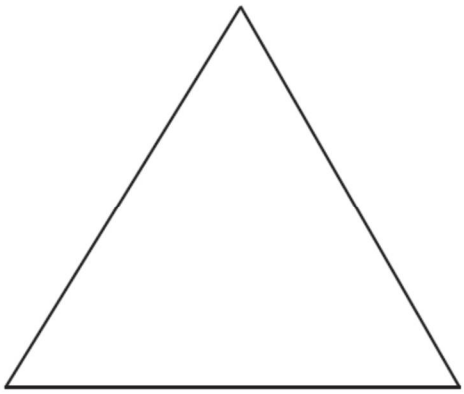

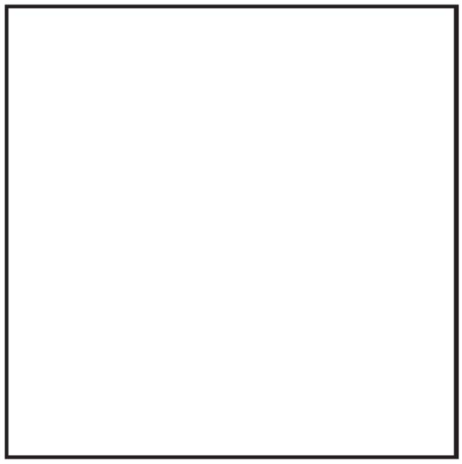

Narysuj odręcznie okręgi wewnątrz poniżej przedstawionych figur.

Zadanie 3.

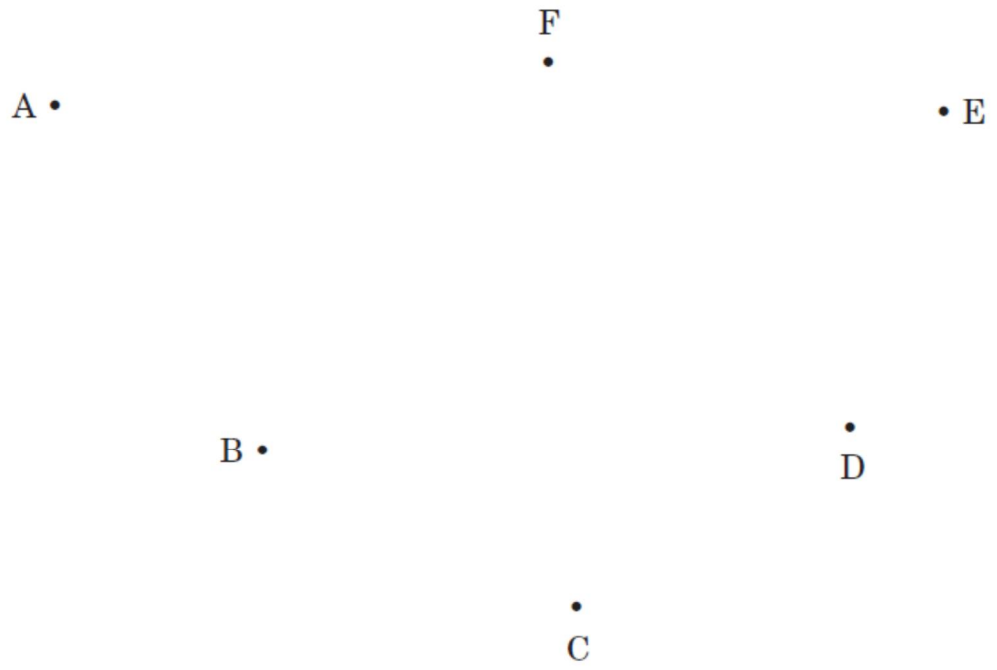

Połącz kolejne punkty liniami prostymi rysowanymi odręcznie.

Zadanie 4.

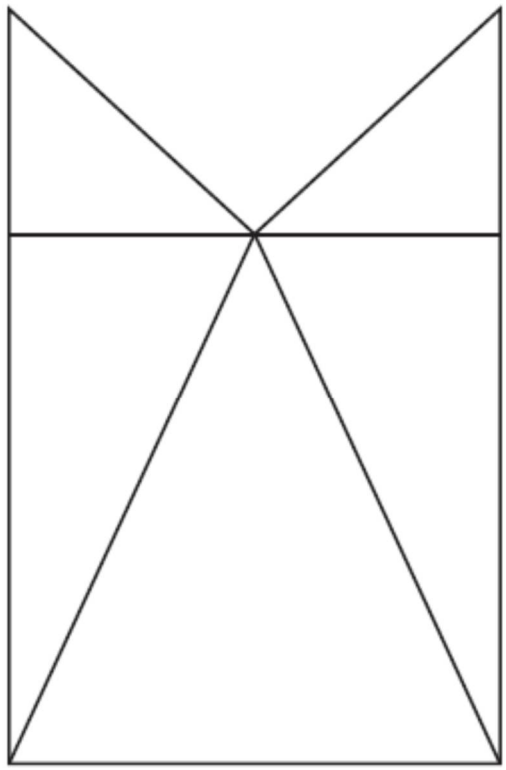

Wyznacz oś symetrii przedstawionej figury.